Sachrechnen

Daten und Tabellen

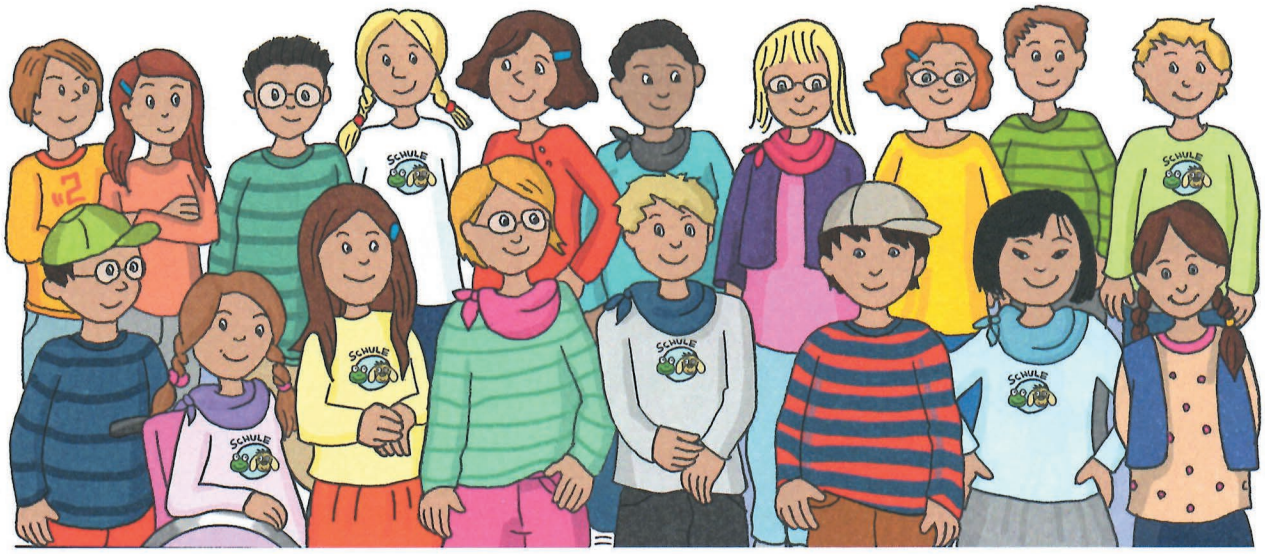

1 Zähle. Trage ein.

2 Wie viele tragen eine ? 3

Wie viele tragen ein ? ___

Wie viele tragen einen ? ___

Wie viele tragen ein ? ___

Wie viele und tragen ein ? ___